Bijlage bij de vragen 1, 7, 8, 15, 16 en 21

Examen VWO 2003

Tijdvak 2
Woensdag 18 juni
13.30 – 16.30 uur

Examennummer

.....

Naam

.....

Vraag 1

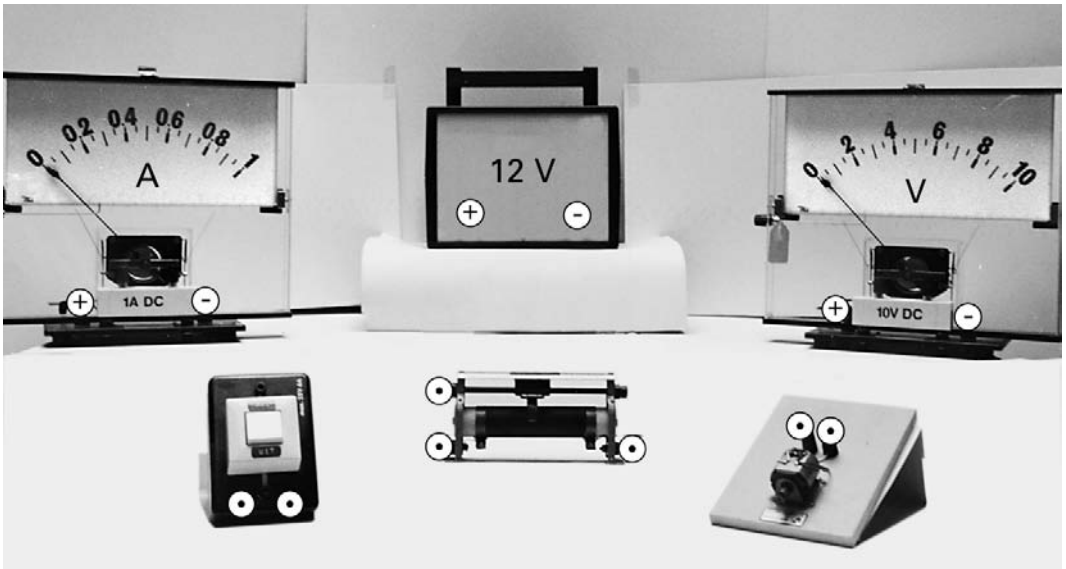

Vraag 7

	Het meetbereik van de druksensor	De gevoeligheid van de druksensor	Is het probleem opgelost?
Debbies voorstel	wordt groter. wordt kleiner. blijft gelijk.	wordt groter. wordt kleiner. blijft gelijk.	ja nee
Carlos' voorstel	wordt groter. wordt kleiner. blijft gelijk.	wordt groter. wordt kleiner. blijft gelijk.	ja nee

natuurkundeuitgelegd.nl

Vraag 8

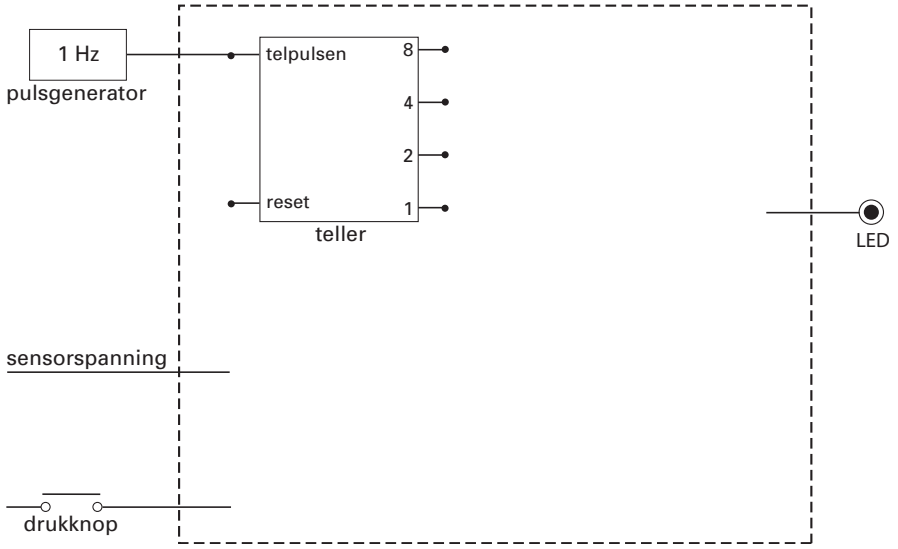

Vraag 15

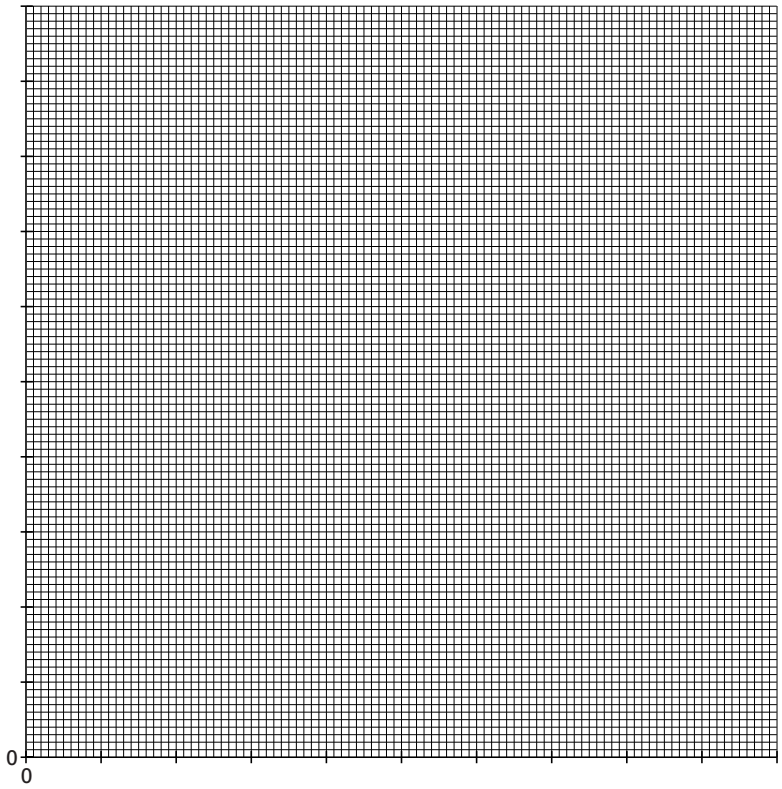

natuurkundeuitgelegd.nl

Vraag 16

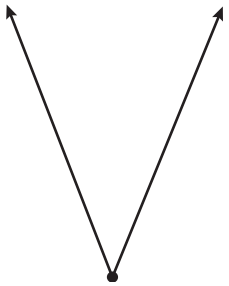

Vraag 21

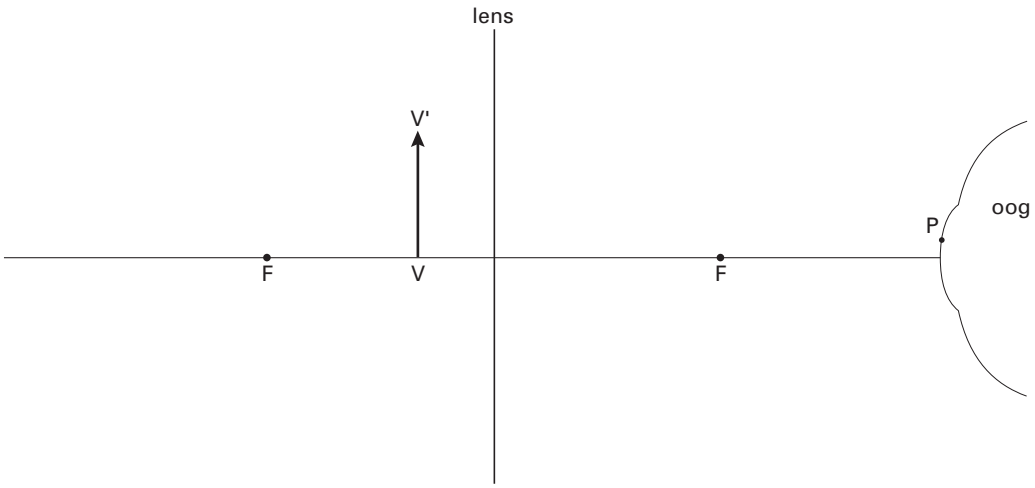